ಕ್ರಮ ಸಂಖ್ಯೆ **113961**

**VAO2710P224**

ಪ್ರಶ್ನೆಪತ್ರಿಕೆಯ ವರ್ಷನ್ ಕೋಡ್

**A1**

| ವಿಷಯ : Paper-2 | | | | | |
|---|---|---|---|---|---|
| ದಿನಾಂಕ | ಸಮಯ | ಗರಿಷ್ಠ ಅಂಕಗಳು | ಒಟ್ಟು ಪ್ರಶ್ನೆಗಳು | ಒಟ್ಟು ಅವಧಿ | ಉತ್ತರಿಸಲು ಇರುವ ಗರಿಷ್ಠ ಅವಧಿ |
| 27-10-2024 ಭಾನುವಾರ | ಮಧ್ಯಾಹ್ನ 2.30 ರಿಂದ 4.30 ರ ವರೆಗೆ | 100 | 100 | 150 ನಿಮಿಷಗಳು | 120 ನಿಮಿಷಗಳು |

| ನಿಮ್ಮ ನೋಂದಣಿ ಸಂಖ್ಯೆಯನ್ನು ಬರೆಯಿರಿ | ಪ್ರಶ್ನೆಪತ್ರಿಕೆಯ ವರ್ಷನ್ ಕೋಡ್ | ಪ್ರಶ್ನೆಪತ್ರಿಕೆಯ ಕ್ರಮ ಸಂಖ್ಯೆ |
|---|---|---|
| 1 0 3 0 1 0 4 2 5 | | |

**ಮಾಡಿ:**

1. ಕೊಠಡಿ ಮೇಲ್ವಿಚಾರಕರಿಂದ ಈ ಪ್ರಶ್ನೆ ಪತ್ರಿಕೆಯನ್ನು ನಿಮಗೆ ಎರಡನೆಯ ಬೆಲ್ ಮ. 2.25 ಆದ ನಂತರ ಕೊಡಲಾಗಿರುತ್ತದೆ.
2. ಅಭ್ಯರ್ಥಿಗಳು ನೋಂದಣಿ ಸಂಖ್ಯೆಯನ್ನು ಓ.ಎಂ.ಆರ್. ಉತ್ತರ ಪತ್ರಿಕೆಯಲ್ಲಿ ಬರೆದು ಅದಕ್ಕೆ ಸಂಬಂಧಿಸಿದ ವೃತ್ತಗಳನ್ನು ಸಂಪೂರ್ಣವಾಗಿ ತುಂಬಿದ್ದೀರೆಂದು ಖಾತ್ರಿಪಡಿಸಿಕೊಳ್ಳಿ.
3. ಪ್ರಶ್ನೆ ಪತ್ರಿಕೆಯ ವರ್ಷನ್ ಕೋಡ್ ಮತ್ತು ಕ್ರಮ ಸಂಖ್ಯೆಯನ್ನು ಓ.ಎಂ.ಆರ್. ಉತ್ತರ ಪತ್ರಿಕೆಯಲ್ಲಿ ಬರೆದು ಅದಕ್ಕೆ ಸಂಬಂಧಿಸಿದ ವೃತ್ತಗಳನ್ನು ಸಂಪೂರ್ಣವಾಗಿ ತುಂಬಬೇಕು.
4. ಪ್ರಶ್ನೆ ಪತ್ರಿಕೆಯ ವರ್ಷನ್ ಕೋಡ್ ಮತ್ತು ಕ್ರಮ ಸಂಖ್ಯೆಯನ್ನು ನಾಮಿನಲ್ ರೋಲ್‌ನಲ್ಲಿ ತಪ್ಪಿಲ್ಲದೆ ಬರೆಯಬೇಕು.
5. ಓ.ಎಂ.ಆರ್. ಉತ್ತರ ಪತ್ರಿಕೆಯ ಕೆಳಭಾಗದ ನಿಗದಿತ ಜಾಗದಲ್ಲಿ ಪೂರ್ಣ ಸಹಿ ಮಾಡಬೇಕು.

**ಮಾಡಬೇಡಿ:**

1. ಓ.ಎಂ.ಆರ್. ಉತ್ತರ ಪತ್ರಿಕೆಯಲ್ಲಿ ಮುದ್ರಿತವಾಗಿರುವ ಟೈಮಿಂಗ್ ಮಾರ್ಕನ್ನು ತಿದ್ದಬಾರದು / ಹಾಳುಮಾಡಬಾರದು / ಅಳಿಸಬಾರದು.
2. ಮೂರನೇ ಬೆಲ್ ಮ. 2.30 ಕ್ಕೆ ಆಗುತ್ತದೆ. ಅಲ್ಲಿಯವರೆಗೂ,
   - ಪ್ರಶ್ನೆ ಪತ್ರಿಕೆಯ ಬಲಭಾಗದಲ್ಲಿರುವ ಸೀಲ್ ಅನ್ನು ತೆಗೆಯಬಾರದು.
   - ಪ್ರಶ್ನೆ ಪತ್ರಿಕೆಯ ಒಳಗಡೆ ಇರುವ ಪ್ರಶ್ನೆಗಳನ್ನು ನೋಡಲು ಪ್ರಯತ್ನಿಸಬಾರದು ಮತ್ತು ಓ.ಎಂ.ಆರ್. ಉತ್ತರ ಪತ್ರಿಕೆಯಲ್ಲಿ ಉತ್ತರಿಸಲು ಪ್ರಾರಂಭಿಸಬಾರದು.

## ಅಭ್ಯರ್ಥಿಗಳಿಗೆ ಮುಖ್ಯ ಸೂಚನೆಗಳು

1. ಪ್ರಶ್ನೆಗಳಲ್ಲಿ ಬಳಸಿರುವ signs and symbols ಗಳನ್ನು, ಬೇರೆ ರೀತಿಯಲ್ಲಿ ಹೇಳದ ಹೊರತು, ನಿಗದಿತ ಪಠ್ಯಪುಸ್ತಕದಲ್ಲಿನ ಅರ್ಥವನ್ನು ಪರಿಗಣಿಸಬೇಕು.
2. ಪ್ರಶ್ನೆ ಪತ್ರಿಕೆಯಲ್ಲಿ ಒಟ್ಟು 100 ಪ್ರಶ್ನೆಗಳಿದ್ದು, ಪ್ರತಿ ಪ್ರಶ್ನೆಗೂ 4 ಬಹು ಆಯ್ಕೆ ಉತ್ತರಗಳು ಇರುತ್ತವೆ. ಪ್ರತಿ ಪ್ರಶ್ನೆಯ ಕೆಳಗೆ ಕೊಟ್ಟಿರುವ ನಾಲ್ಕು ಬಹು ಆಯ್ಕೆಯ ಉತ್ತರಗಳಲ್ಲಿ ಸರಿಯಾದ ಒಂದು ಉತ್ತರವನ್ನು ಆಯ್ಕೆ ಮಾಡಿ.
3. ಮೂರನೇ ಬೆಲ್ ಅಂದರೆ ಮ. 2.30 ರ ನಂತರ ಪ್ರಶ್ನೆ ಪತ್ರಿಕೆಯ ಬಲಭಾಗದಲ್ಲಿರುವ ಸೀಲ್ ತೆಗೆದು ಈ ಪ್ರಶ್ನೆ ಪತ್ರಿಕೆಯಲ್ಲಿ ಯಾವುದೇ ಪುಟಗಳು ಮುದ್ರಿತವಾಗಿಲ್ಲದೇ ಇರುವುದು ಕಂಡು ಬಂದಲ್ಲಿ ಅಥವಾ ಹರಿದು ಹೋಗಿದ್ದಲ್ಲಿ ಅಥವಾ ಯಾವುದೇ ಐಟಂಗಳು ಬಿಟ್ಟುಹೋಗಿಲ್ಲ ಎಂಬುದನ್ನು ಖಚಿತಪಡಿಸಿಕೊಂಡು, ಈ ರೀತಿ ಆಗಿದ್ದರೆ ಪ್ರಶ್ನೆಪತ್ರಿಕೆಯನ್ನು ಬದಲಾಯಿಸಿ ಕೊಳ್ಳುವುದು ನಂತರ ಓ.ಎಂ.ಆರ್. ಉತ್ತರ ಪತ್ರಿಕೆಯಲ್ಲಿ ಉತ್ತರಿಸಲು ಪ್ರಾರಂಭಿಸುವುದು.
4.

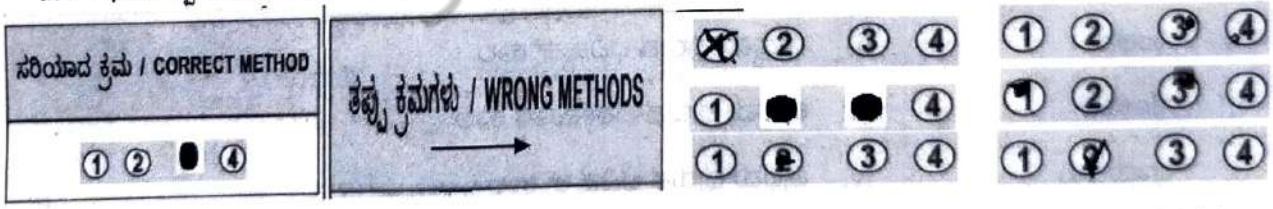

ಪ್ರಶ್ನೆ ಪತ್ರಿಕೆಯಲ್ಲಿನ ಪ್ರಶ್ನೆಗೆ ಅನುಗುಣವಾಗಿರುವ ಸರಿ ಉತ್ತರವನ್ನು ಓ.ಎಂ.ಆರ್. ಉತ್ತರ ಪತ್ರಿಕೆಯಲ್ಲಿ ಅದೇ ಕ್ರಮ ಸಂಖ್ಯೆಯ ಮುಂದೆ ನೀಡಿರುವ ಸಂಬಂಧಿಸಿದ ವೃತ್ತವನ್ನು ನೀಲಿ ಅಥವಾ ಕಪ್ಪು ಶಾಯಿಯ ಬಾಲ್ ಪಾಯಿಂಟ್ ಪೆನ್‌ನಿಂದ ಸಂಪೂರ್ಣ ತುಂಬುವುದು.

5. ಈ ಓ.ಎಂ.ಆರ್. ಉತ್ತರ ಪತ್ರಿಕೆಯನ್ನು ಸ್ಕ್ಯಾನ್ ಮಾಡುವ ಸ್ಕ್ಯಾನರ್ ಬಹಳ ಸೂಕ್ಷ್ಮವಾಗಿದ್ದು ಸಣ್ಣ ಗುರುತನ್ನು ಸಹ ದಾಖಲಿಸುತ್ತದೆ. ಆದ್ದರಿಂದ ಓ.ಎಂ.ಆರ್. ಉತ್ತರ ಪತ್ರಿಕೆಯಲ್ಲಿ ಉತ್ತರಿಸುವಾಗ ಎಚ್ಚರಿಕೆ ವಹಿಸಿ.
6. ಪ್ರಶ್ನೆ ಪತ್ರಿಕೆಯಲ್ಲಿ ಕೊಟ್ಟಿರುವ ಖಾಲಿ ಜಾಗವನ್ನು ರಫ್ ಕೆಲಸಕ್ಕೆ ಉಪಯೋಗಿಸಿ. ಓ.ಎಂ.ಆರ್. ಉತ್ತರ ಪತ್ರಿಕೆಯನ್ನು ಇದಕ್ಕೆ ಉಪಯೋಗಿಸಬೇಡಿ.
7. ಕೊನೆಯ ಬೆಲ್ ಅಂದರೆ ಸಂ. 4.30 ಆದ ನಂತರ ಉತ್ತರಿಸುವುದನ್ನು ನಿಲ್ಲಿಸಿ. ಓ.ಎಂ.ಆರ್. ಉತ್ತರ ಪತ್ರಿಕೆಯನ್ನು ಕೊಠಡಿ ಮೇಲ್ವಿಚಾರಕರಿಗೆ ಯಥಾಸ್ಥಿತಿಯಲ್ಲಿ ನೀಡಿರಿ.
8. ಕೊಠಡಿ ಮೇಲ್ವಿಚಾರಕರು ಮೇಲ್ಭಾಗದ ಹಾಳೆಯನ್ನು ಪ್ರತ್ಯೇಕಿಸಿ (ಕಚೇರಿ ಪ್ರತಿ) ತನ್ನ ವಶದಲ್ಲಿ ಇಟ್ಟುಕೊಂಡು ತಳಬದಿಯ ಯಥಾಪ್ರತಿಯನ್ನು (ಅಭ್ಯರ್ಥಿಯ ಪ್ರತಿ) ಅಭ್ಯರ್ಥಿಗಳಿಗೆ ಕೊಡುತ್ತಾರೆ.
9. ಋಣಾತ್ಮಕ ಮೌಲ್ಯಮಾಪನವಿದ್ದು, (negative marking), ಪ್ರತಿ ತಪ್ಪು ಉತ್ತರಕ್ಕೆ 1/4 ಅಂಕಗಳನ್ನು ಕಳೆಯಲಾಗುವುದು.

**ಸೂಚನೆ:** ಪ್ರಶ್ನೆಪತ್ರಿಕೆಯಲ್ಲಿನ ಯಾವುದಾದರು ಪ್ರಶ್ನೆಯ ಬಗ್ಗೆ ಸಂದೇಹ ಉಂಟಾದಲ್ಲಿ ಕನ್ನಡ / ಇಂಗ್ಲೀಷ್ ಭಾಗವನ್ನು ನೋಡುವುದು.



www.shikarat.com

1. ಈ ಕೆಳಗಿನವುಗಳನ್ನು ಹೊಂದಿಸಿ ಬರೆಯಿರಿ :

| | ಪಟ್ಟಿ I | | ಪಟ್ಟಿ II |
|---|---|---|---|
| a. | ಅ | i. | ತಾಲವ್ಯ |
| b. | ಟ | ii. | ಕಂಠ್ಯ |
| c. | ಯ | iii. | ಓಷ್ಠ್ಯ |
| d. | ಊ | iv. | ಮೂರ್ಧನ್ಯ |

(1) a-ii, b-iv, c-iii, d-i
(2) a-ii, b-iv, c-i, d-iii
(3) a-iv, b-i, c-ii, d-iii
(4) a-iii, b-iv, c-i, d-ii

2. ಈ ಮುಂದಿನ ನಾಮಪದ ಮತ್ತು ಉದಾಹರಣೆಗಳ ಯಾವ ಜೋಡಿ/ಜೋಡಿಗಳು ಸರಿಯಾಗಿದೆ/ಸರಿಯಾಗಿವೆ ?

a. ರೂಢನಾಮ - ಉಡುಪಿ
b. ಭಾವನಾಮ - ಕೆಂಪು
c. ಅಂಕಿತನಾಮ - ನದಿ
d. ದಿಗ್ವಾಚಕ - ತೆಂಕಣ

(1) a ಮಾತ್ರ
(2) b ಮತ್ತು c
(3) b ಮತ್ತು d
(4) c ಮತ್ತು d

3. ಈ ಕೆಳಗಿನ ಕ್ರಿಯಾಪದಗಳನ್ನು ಕಾಲದೊಂದಿಗೆ ಹೊಂದಿಸಿ ಬರೆಯಿರಿ :

| | ಪಟ್ಟಿ I | | ಪಟ್ಟಿ II |
|---|---|---|---|
| a. | ತಿನ್ನುತ್ತೇನೆ | i. | ಪ್ರಥಮ ಪುರುಷ ಭೂತಕಾಲ |
| b. | ನಿಂತನು | ii. | ಮಧ್ಯಮ ಪುರುಷ ಭವಿಷ್ಯತ್ ಕಾಲ |
| c. | ನೋಡಿದೆ | iii. | ಉತ್ತಮ ಪುರುಷ ವರ್ತಮಾನ ಕಾಲ |
| d. | ಹಾಡುವಳು | iv. | ಪ್ರಥಮ ಪುರುಷ ಭವಿಷ್ಯತ್ ಕಾಲ |

(1) a-iv, b-i, c-ii, d-iii
(2) a-iii, b-i, c-ii, d-iv
(4) a-ii, b-iii, c-iv, d-ii
(3) a-i, b-iv, c-ii, d-iii

Space for Rough Work / ಕಚ್ಚಾ ಕಾರ್ಯಕ್ಕೆ ಸ್ಥಳ



www.shikarat.com

4. ಇಲ್ಲಿ ನೀಡಿರುವ ಸಮಾನಾರ್ಥಕ ಪದಗಳಲ್ಲಿ ತಪ್ಪಾದುದನ್ನು ಗುರುತಿಸಿ :

(1) ಗಿಳಿ - ಕುಕ, ಕೀರ (2) ಕಣ್ಣು - ನೇತ್ರ, ನಯನ

(3) ಪವನ - ಗಾಳಿ, ವಾಯು (4) ಕಿರಣ - ಸೂರ್ಯ, ಚಂದ್ರ

5. 'ಬೇಹಾರಿ' ಪದದ ತತ್ಸಮ ರೂಪವನ್ನು ಗುರುತಿಸಿರಿ.

(1) ಬ್ಯಾಹಾರಿ (2) ವ್ಯವಹಾರಿ (3) ಬಹಾರಿ (4) ವ್ಯಾಪಾರಿ

6. "ತೋಟದ ತುಂಬಾ ಚಂಗಣಗಿಲೆಗಳು ಇವೆ" - ಈ ವಾಕ್ಯದಲ್ಲಿರುವ ಗುಣವಾಚಕವನ್ನು ಗುರುತಿಸಿ

(1) ಕಣಗಿಲೆ (2) ತುಂಬಾ (3) ತೋಟ (4) ಚೆನ್

7. 'ಮನ್ವಂತರ', 'ಪಿತ್ರಾರ್ಜಿತ' - ಇವು ಯಾವ ಸಂಧಿಗೆ ಉದಾಹರಣೆಗಳಾಗಿವೆ?

(1) ಜಸ್ತ್ವ ಸಂಧಿ (2) ಯಣ್ ಸಂಧಿ (3) ವೃದ್ಧಿ ಸಂಧಿ (4) ಆಗಮ ಸಂಧಿ

8. ಮುಂದಿನ ಪದಗಳಲ್ಲಿ ಸರಿಯಾಗಿ ಹೊಂದಿಕೆಯಾಗದ ವಿರುದ್ಧ ಪದವನ್ನು ಗುರುತಿಸಿ.

(1) ಸದ್ಗತಿ × ದುರ್ಗತಿ (2) ಊರ್ಧ್ವಲೋಕ × ಅಧೋಲೋಕ

(3) ವ್ಯಕ್ತ × ಸಂಯುಕ್ತ (4) ಜಂಗಮ × ಸ್ಥಾವರ

9. "ಸಕ್ಕರೆಗುಂಬಳ" - ಈ ಸಮಾಸ ಪದವನ್ನು ವಿಗ್ರಹವಾಕ್ಯವಾಗಿ ಬರೆಯಿರಿ.

(1) ಸಕ್ಕರೆ + ಕುಂಬಳ (2) ಸಕ್ಕರೆಯಂತಿರುವ + ಕುಂಬಳ

(3) ಸಕ್ಕರೆ + ಗುಂಬಳ (4) ಸಕ್ಕರೆಯಾದ + ಕುಂಬಳ

10. "ವರ್ಣಕ ಸಾಹಿತ್ಯಕ್ಕೆ ತ್ರಿಪದಿಯೆ ಮೂಲ ಸ್ಥಾನದಲ್ಲಿದೆ..... ತ್ರಿಪದಿಯೇ ಕನ್ನಡ ವೃತ್ತಗಳ ಗಾಯತ್ರಿ" ಎಂದವರು

(1) ಬಿ.ಎಂ. ಶ್ರೀಕಂಠಯ್ಯ (2) ಎಂ. ಗೋವಿಂದ ಪೈ

(3) ದ.ರಾ. ಬೇಂದ್ರೆ (4) ತೀ.ನಂ. ಶ್ರೀಕಂಠಯ್ಯ

11. 'ಏಳೆ' ಛಂದಸ್ಸಿನಲ್ಲಿಯೇ ರಚಿತವಾದ ಕವನ ಸಂಕಲನವನ್ನು ಗುರುತಿಸಿ.

(1) ಕೊಳಲು (2) ಜೇನಾಗುವ (3) ಸಖೀಗೀತ (4) ತುಂಬೆಹೂವು

Space for Rough Work / ಕಚ್ಚಾ ಕಾರ್ಯಕ್ಕೆ ಸ್ಥಳ



www.shikarat.com

12. ಕನ್ನಡದ ಮೊದಲ ಸ್ತ್ರೀವಾದಿ ವಿಮರ್ಶಕರೆಂದು ಇವರನ್ನು ಗುರುತಿಸಲಾಗುತ್ತದೆ.

(1) ಅನುಪಮಾ ನಿರಂಜನ (2) ವಿಜಯಾ ದಬ್ಬೆ

(3) ಎಂ.ಎಸ್. ಆಶಾದೇವಿ (4) ಎಚ್.ಎಸ್. ಶ್ರೀಮತಿ

13. ಟಾಲೆಮಿಯು ಉಲ್ಲೇಖಿಸಿರುವ ಕರ್ನಾಟಕದ ಊರುಗಳನ್ನು ಹೊಂದಿಸಿ ಬರೆಯಿರಿ :

| | *ಪಟ್ಟಿ I* | | *ಪಟ್ಟಿ II* |
|---|---|---|---|
| a. | ಪೆಟಿರ್ ಗಾಲ | i. | ಇಂಡಿ |
| b. | ಬಾದಿಯಾ ಮೊಯಿ | ii. | ಪಟ್ಟದಕಲ್ಲು |
| c. | ಇಂಡೆ | iii. | ಬಾದಾಮಿ |
| d. | ಬನವಾಸ್ಯೆ | iv. | ಬನವಾಸಿ |

(1) a-i, b-ii, c-iii, d-iv (2) a-iii, b-ii, c-iv, d-i

(3) a-ii, b-iii, c-i, d-iv (4) a-i, b-iv, c-ii, d-iii

14. ಕರ್ನಾಟಕ ಇತಿಹಾಸಕ್ಕೆ ಸಂಬಂಧಿಸಿದ ಮೊದಲನೆಯ ಕಾದಂಬರಿ ಯಾವುದು ?

(1) ಚೋರಗ್ರಹಣ ತಂತ್ರ (2) ಇಂದಿರಾಬಾಯಿ

(3) ಇಂದಿರೆ (4) ಕುಮುದಿನಿ

15. ಕೊಟ್ಟಿರುವ ಷಟ್ಪದಿಯ ಮೊದಲ ಪಾದಗಳಿಗೆ ಕ್ರಮಾನುಗತವಾದ ಮಾತ್ರಾಗಣವನ್ನು ಹೊಂದಿಸಿ :

| | *ಪಟ್ಟಿ I* | | *ಪಟ್ಟಿ II* |
|---|---|---|---|
| a. | ಶರ ಷಟ್ಪದಿ | i. | 5.5.5.5 |
| b. | ಕುಸುಮ ಷಟ್ಪದಿ | ii. | 4.4.4.4 |
| c. | ಪರಿವರ್ಧಿನೀ ಷಟ್ಪದಿ | iii. | 5.5 |
| d. | ವಾರ್ಧಕ ಷಟ್ಪದಿ | iv. | 4.4 |

(1) a-iv, b-iii, c-ii, d-i (2) a-iii, b-ii, c-i, d-iv

(3) a-iv, b-iii, c-i, d-ii (4) a-iii, b-i, c-iv, d-ii

Space for Rough Work / ಕಚ್ಚಾ ಕಾರ್ಯಕ್ಕೆ ಸ್ಥಳ



www.shikarat.com

16. ಈ ಕೃತಿಗಳನ್ನು ಕಾಲಾನುಕ್ರಮದಲ್ಲಿ ಗುರುತಿಸಿ :

(1) ಆದಿಪುರಾಣ, ಸಾಹಸಭೀಮ ವಿಜಯ, ರಾಮಚಂದ್ರ ಚರಿತ ಪುರಾಣ, ಕವಿರಾಜ ಮಾರ್ಗ

(2) ಕವಿರಾಜ ಮಾರ್ಗ, ರಾಮಚಂದ್ರ ಚರಿತ ಪುರಾಣ, ಸಾಹಸಭೀಮ ವಿಜಯ, ಆದಿಪುರಾಣ

(3) ಸಾಹಸಭೀಮ ವಿಜಯ, ಆದಿಪುರಾಣ, ರಾಮಚಂದ್ರ ಚರಿತ ಪುರಾಣ, ಕವಿರಾಜ ಮಾರ್ಗ

(4) ಕವಿರಾಜ ಮಾರ್ಗ, ಆದಿಪುರಾಣ, ಸಾಹಸಭೀಮ ವಿಜಯ, ರಾಮಚಂದ್ರ ಚರಿತ ಪುರಾಣ

17. ಕನ್ನಡ ವಿಶ್ವವಿದ್ಯಾಲಯವು ಸಿದ್ಧಪಡಿಸಿರುವ ಕುವೆಂಪು ತಂತ್ರಾಂಶಕ್ಕೆ ಸಂಬಂಧಿಸಿದಂತೆ ಗುಂಪಿಗೆ ಸೇರದಿರುವ ಹೇಳಿಕೆಯನ್ನು/ಹೇಳಿಕೆಗಳನ್ನು ಗುರುತಿಸಿ.

a. ಇಪ್ಪತ್ತು ನಮೂನೆಯ ಕನ್ನಡ ಫಾಂಟ್‌ಗಳ ಸೌಲಭ್ಯವಿದೆ

b. ಹೇಮಾವತಿ, ನೇತ್ರಾವತಿ, ಶರಾವತಿ, ಕಾವೇರಿ ಎಂಬ ಕೀಲಿಮಣೆಗಳ ವಿನ್ಯಾಸವಿದೆ

c. ಕೆ.ಪಿ. ಪೂರ್ಣಚಂದ್ರ ತೇಜಸ್ವಿಯವರು ಈ ತಂತ್ರಾಂಶದ ರೂವಾರಿ

d. ಗ್ಲಿಫ್ ಹಾಗೂ ಕೀಲಿಮಣೆಯ ಶಿಷ್ಟತೆಗೆ ಅನುಗುಣವಾಗಿ ಈ ತಂತ್ರಾಂಶವಿಲ್ಲ

(1) ಹೇಳಿಕೆ - d

(2) ಹೇಳಿಕೆ - c, d

(3) ಹೇಳಿಕೆ - b, c, d

(4) ಹೇಳಿಕೆ - a, b

18. ಶ್ರವಣಬೆಳಗೊಳದ ಸಾ.ಶ. (ಕ್ರಿ.ಶ.) 1131 ರ ಶಾಸನದಲ್ಲಿ ಚಿತ್ರಿತವಾಗಿರುವ ಮಾಚಿಕಬ್ಬೆ ಯಾರು ?

(1) ವಿಷ್ಣುವರ್ಧನನ ತಾಯಿ

(2) ವಿಷ್ಣುವರ್ಧನನ ಮಡದಿ

(3) ವಿಷ್ಣುವರ್ಧನನ ಅತ್ತೆ

(4) ವಿಷ್ಣುವರ್ಧನನ ಸಹೋದರಿ

19. ಆಶೀರ್ವಾದ, ಅಪ್ಪಣೆ, ಆಜ್ಞೆ, ಹಾರೈಕೆ ಇವುಗಳಿಗೆ ಆಖ್ಯಾತ ಪ್ರತ್ಯಯಗಳು ಸೇರಿ ಯಾವ ಪ್ರಕಾರದ ಕ್ರಿಯಾಪದಗಳು ಎನಿಸಿಕೊಳ್ಳುತ್ತವೆ ?

(1) ಕಾಲಾರ್ಥಕ

(2) ಸಂಭವನಾರ್ಥಕ

(3) ವಿಧ್ಯರ್ಥಕ

(4) ನಿಷೇಧಾರ್ಥಕ

Space for Rough Work / ಕಚ್ಚಾ ಕಾರ್ಯಕ್ಕೆ ಸ್ಥಳ



www.shikarat.com

**20.** ಹೊಂದಿಸಿ ಬರೆಯಿರಿ :

| | ಪಟ್ಟಿ I | | ಪಟ್ಟಿ II |
|---|---|---|---|
| a. | ಗ್ರೀಕ್ | i. | ರೈತ, ಕಾಗದ |
| b. | ಪೋರ್ಚುಗೀಸ್ | ii. | ದಿನಾರ್, ದ್ರಮ್ಮ |
| c. | ಅರೇಬಿಕ್ | iii. | ಇನಾಮು, ಗಿರಾಕಿ |
| d. | ಹಿಂದೂಸ್ತಾನಿ | iv. | ಮೇಜು, ಪಾದ್ರಿ |

(1) a-iv, b-iii, c-i, d-ii
(2) a-iii, b-iv, c-ii, d-i
(3) a-ii, b-iv, c-iii, d-i
(4) a-ii, b-i, c-iv, d-iii

**21.** 'ಆತನ ದೆಸೆಯಿಂದ ಕೇಡಾಯಿತು' 'ಆತನಿಂದ ಕೇಡಾಯಿತು' ಎರಡೂ ವಾಕ್ಯಗಳನ್ನು ಗಮನಿಸಿ, ಕೊಟ್ಟಿರುವ ಯಾವ ಆಯ್ಕೆಯಂತೆ ವಿಭಕ್ತಿ ಪಲ್ಲಟವಾಗಿದೆಯೆಂದು ಗುರುತಿಸಿ.

(1) ಷಷ್ಠಿ ಅರ್ಥದಲ್ಲಿ ಚತುರ್ಥೀ ವಿಭಕ್ತಿ ಪಲ್ಲಟ
(2) ಪಂಚಮೀ ಅರ್ಥದಲ್ಲಿ ತೃತೀಯಾ ವಿಭಕ್ತಿ ಪಲ್ಲಟ
(3) ಪಂಚಮೀ ಅರ್ಥದಲ್ಲಿ ಚತುರ್ಥೀ ವಿಭಕ್ತಿ ಪಲ್ಲಟ
(4) ಪಂಚಮೀ ಅರ್ಥದಲ್ಲಿ ದ್ವಿತೀಯಾ ವಿಭಕ್ತಿ ಪಲ್ಲಟ

**22.** ತೀರಿಕೊಂಡವರನ್ನು 'ಕೈಲಾಸವಾಸಿಯಾಗು' ಎನ್ನುವುದನ್ನು ಭಾಷಿಕ ಬೆಳವಣಿಗೆಯ ಪರಿಭಾಷೆಯಲ್ಲಿ ಈ ಮುಂದಿನಂತೆ ಗುರುತಿಸುತ್ತಾರೆ.

(1) ಸೌಮ್ಯೋಕ್ತಿ
(2) ವ್ಯಂಗ್ಯೋಕ್ತಿ
(3) ವಕ್ರೋಕ್ತಿ
(4) ಸ್ವಭಾವೋಕ್ತಿ

**23.** ಕೃತಿ ಮತ್ತು ಲೇಖಕರ ಸರಿಯಾದ ಹೊಂದಾಣಿಕೆಯನ್ನು ಗುರುತಿಸಿ.

(1) ಹಿಮಗಿರಿಯ ಕಂದರ - ವಿನಾಯಕ ಕೃಷ್ಣ ಗೋಕಾಕ್
(2) ಒಳತೋಟಿ - ಯು ಆರ್ ಅನಂತಮೂರ್ತಿ
(3) ಕೃಷ್ಣನ ಕೊಳಲು - ಗೋಪಾಲಕೃಷ್ಣ ಅಡಿಗ
(4) ಭೂಮಿಗೀತ - ಶಾಂತಿನಾಥ ದೇಸಾಯಿ

**24.** ಗುಂಪಿಗೆ ಸೇರದ ವಾಕ್ಯವನ್ನು ಗುರುತಿಸಿ :

(1) ದೇವರು ಲೋಕವನ್ನು ರಕ್ಷಿಸುವನು
(2) ಹುಡುಗರು ಮನೆಯನ್ನು ಸೇರಿದರು
(3) ರವಿಯು ಮರವನ್ನು ಕಡಿದನು
(4) ಕೂಸು ಮಲಗಿತು

**Space for Rough Work / ಕಚ್ಚಾ ಕಾರ್ಯಕ್ಕೆ ಸ್ಥಳ**



www.shikarat.com

**25.** ಪಟ್ಟಿ I ನ್ನು ಪಟ್ಟಿ II ರೊಂದಿಗೆ ಹೊಂದಿಸಿ ಬರೆಯಿರಿ :

| | *ಪಟ್ಟಿ I* | | *ಪಟ್ಟಿ II* |
|---|---|---|---|
| a. | ಪ್ರಥಮಾ | i. | ಕರಣಾರ್ಥ |
| b. | ದ್ವಿತೀಯಾ | ii. | ಸಂಪ್ರದಾನ |
| c. | ತೃತೀಯಾ | iii. | ಕರ್ಮಾರ್ಥ |
| d. | ಚತುರ್ಥೀ | iv. | ಕರ್ತ್ರರ್ಥ |

(1) a-iv, b-iii, c-i, d-ii
(2) a-iii, b-i, c-ii, d-iv
(3) a-i, b-ii, c-iii, d-iv
(4) a-ii, b-iv, c-iii, d-i

**26.** ಅರ್ಥಸಾದೃಶ್ಯದಿಂದ ಬೇರೆ ಬೇರೆ ವಾಕ್ಯಗಳಲ್ಲಿ ಬಿಂಬ-ಪ್ರತಿಬಿಂಬ ಭಾವ ತೋರಿದರೆ ಅದು _____ ಅಲಂಕಾರ ಎನಿಸುತ್ತದೆ.

(1) ಅರ್ಥಾಂತರನ್ಯಾಸ
(2) ದೃಷ್ಟಾಂತ
(3) ಶ್ಲೇಷ
(4) ಉತ್ಪ್ರೇಕ್ಷಾ

**27.** ಸಂಧಿಕಾರ್ಯವಾಗುವ ಪ್ರಕ್ರಿಯೆಯಲ್ಲಿ ಕನ್ನಡದ ಆದೇಶ ಸಂಧಿಯನ್ನು ಹೋಲುವ ಸಂಸ್ಕೃತ ಸಂಧಿ ಯಾವುದು?

(1) ಯಣ್ ಸಂಧಿ
(2) ಜಶ್ತ್ವ ಸಂಧಿ
(3) ಶ್ಚುತ್ವ ಸಂಧಿ
(4) ಅನುನಾಸಿಕ ಸಂಧಿ

**28.** 'ವಿಚ್ಛತಿ' ಪದದ ಅರ್ಥ _____.

(1) ಬಿರುಕು
(2) ನಿರ್ಜನ
(3) ಸಂಶಯ
(4) ಸಮೂಹ

**Space for Rough Work / ಕಚ್ಚಾ ಕಾರ್ಯಕ್ಕೆ ಸ್ಥಳ**



www.shikarat.com

**29.** "ಬಾಲ್ಯದ ಅನುಭವಗಳು ಅನನ್ಯವಾಗಿರಬೇಕು" ಮುಂದಿನವುಗಳಲ್ಲಿ ಯಾವುದು ಈ ವಾಕ್ಯದಲ್ಲಿಯ 'ಅನುಭವ' ದ ವಿರುದ್ಧ ಪದವಾಗಿದೆ ?

(1) ಸ್ವಾನುಭವ (2) ಪರಾನುಭವ (3) ಅನನುಭವ (4) ಭವ

**30.** 1943 ರಲ್ಲಿ ಶಿವಮೊಗ್ಗದಲ್ಲಿ ಸಮಾವೇಶಗೊಂಡ 27 ನೆಯ ಅಖಿಲ ಭಾರತ ಕನ್ನಡ ಸಾಹಿತ್ಯ ಸಮ್ಮೇಳನದ ಅಧ್ಯಕ್ಷರಾಗಿದ್ದವರು ಯಾರು?

(1) ದ.ರಾ. ಬೇಂದ್ರೆ (2) ಕುವೆಂಪು

(3) ಎಚ್.ವಿ. ನಂಜುಂಡಯ್ಯ (4) ಡಿ.ಎಸ್. ಕರ್ಕಿ

**31.** ಅರ್ಥಕ್ಕೆ ಅನುಸಾರವಾಗಿ ಹೊಂದಿಸಿ ಬರೆಯಿರಿ :

| | *ಪಟ್ಟಿ I* | | *ಪಟ್ಟಿ II* |
|---|---|---|---|
| a. | ಅಡಿ | i. | ಶತ್ರು |
| b | ಕಿಂಕರ | ii. | ರಾಕ್ಷಸ |
| c. | ದನುಜ | iii. | ಪಾದ |
| d. | ರಿಪು | iv. | ಸೇವಕ |
| | | v. | ತಲ್ಲಣ |

(1) a-iii, b-iv, c-ii, d-i (2) a-iii, b-ii, c-i, d-v

(3) a-i, b-iii, c-v, d-ii (4) a-iii, b-iv, c-i, d-ii

**32.** ಹೊಂದಿಸಿ ಬರೆಯಿರಿ :

| | *ಪಟ್ಟಿ I* | | *ಪಟ್ಟಿ II* |
|---|---|---|---|
| a. | ಎಡವಿದ ಕಡ್ಡಿ ಎತ್ತದವ | i. | ಚಿಪುಣ |
| b. | ಎಂಜಲಿಗೆ ಕೈಯೊಡ್ಡುವವ | ii. | ಅನುಭವಿ |
| c. | ಎಮ್ಮೆ ತಮ್ಮಣ್ಣ | iii. | ಸೋಮಾರಿ |
| d. | ಏಳು ಕೆರೆ ನೀರು ಕುಡಿದವ | iv. | ಮಂದಬುದ್ಧಿಯವ |

(1) a-iii, b-i, c-ii, d-iv (2) a-iii, b-i, c-iv, d-ii

(3) a-ii, b-iii, c-i, d-iv (4) a-ii, b-iv, c-i, d-iii

**Space for Rough Work / ಕಚ್ಚಾ ಕಾರ್ಯಕ್ಕೆ ಸ್ಥಳ**



www.shikarat.com

33. ಸಮಸ್ತಲೋಕಗಳನ್ನು ಮಹಾಶಕ್ತನಾದ ದೇವರು ಕಾಪಾಡುವನು ಪ್ರೀತಿಯಿಂದ

a b c d e

*ಸೂಚನೆ : ವಾಕ್ಯದ ಕೆಳಗೆ ನೀಡಿರುವ ಸಂಕೇತಗಳನ್ನು ಗಮನಿಸಿ ಸರಿಯಾದ ಸಂಯೋಜನೆಯನ್ನು ಆಯ್ಕೆ ಮಾಡಿ.*

(1) bcaed

(2) edbca

(3) adebc

(4) cdeba

34. ಸರಿಯಾದ ಜೋಡಿಯನ್ನು/ಜೋಡಿಗಳನ್ನು ಗುರುತಿಸಿ :

a. ಕಣ್ಣುರಿ – ತತ್ಪುರುಷ ಸಮಾಸ

b. ಕೈಕಾಲು – ಕರ್ಮಧಾರಯ ಸಮಾಸ

c. ಹಣಾಹಣಿ – ಬಹುವ್ರೀಹಿ ಸಮಾಸ

d. ತುದಿನಾಲಗೆ – ದ್ವಿಗು ಸಮಾಸ

(1) a ಮಾತ್ರ ಸರಿ

(2) b ಮತ್ತು c ಸರಿ

(3) a ಮತ್ತು c ಸರಿ

(4) a ಮತ್ತು d ಸರಿ

35. ಈ ಕೆಳಗೆ ನೀಡಲಾಗಿರುವ ವಾಕ್ಯಕ್ಕೆ ಸರಿಯಾದ ಲೇಖನ ಚಿಹ್ನೆಗಳನ್ನು ಹಾಕಿರುವ ಆಯ್ಕೆಯನ್ನು ಗುರುತಿಸಿರಿ :

**ಓಹೋ ನನಗೆ ಗುಡಿಮನೆ ಕಟ್ತಾ ಇದ್ದೀರೋ ಹಾಗಾದರೆ ನಿಮಗೆಲ್ಲಾ ಮನೆ ಉಂಟಾ ನನ್ನ ಮಕ್ಕಳಾ ಎಂದು ದೇವತೆ ಅಬ್ಬರಿಸಿದಳು**

(1) "ಓಹೋ! ನನಗೆ ಗುಡಿಮನೆ ಕಟ್ತಾ ಇದ್ದೀರೋ ಹಾಗಾದರೆ ನಿಮಗೆಲ್ಲಾ ಮನೆ ಉಂಟಾ ? ನನ್ನ ಮಕ್ಕಳಾ ?" ಎಂದು ದೇವತೆ ಅಬ್ಬರಿಸಿದಳು

(2) ಓಹೋ? ನನಗೆ ಗುಡಿಮನೆ ಕಟ್ತಾ ಇದ್ದೀರೋ! ಹಾಗಾದರೆ ನಿಮಗೆಲ್ಲಾ ಮನೆ ಉಂಟಾ ನನ್ನ ಮಕ್ಕಳಾ ! ಎಂದು ದೇವತೆ ಅಬ್ಬರಿಸಿದಳು

(3) "ಓಹೋ! ನನಗೆ ಗುಡಿಮನೆ ಕಟ್ತಾ ಇದ್ದೀರೋ? ಹಾಗಾದರೆ ನಿಮಗೆಲ್ಲಾ ಮನೆ ಉಂಟಾ ನನ್ನ ಮಕ್ಕಳಾ?" ಎಂದು ದೇವತೆ ಅಬ್ಬರಿಸಿದಳು

(4) 'ಓಹೋ! ನನಗೆ ಗುಡಿಮನೆ ಕಟ್ತಾ ಇದ್ದೀರೋ? ಹಾಗಾದರೆ ನಿಮಗೆಲ್ಲಾ ಮನೆ ಉಂಟಾ? ನನ್ನ ಮಕ್ಕಳಾ' ಎಂದು ದೇವತೆ ಅಬ್ಬರಿಸಿದಳು

**Space for Rough Work / ಕಚ್ಚಾ ಕಾರ್ಯಕ್ಕೆ ಸ್ಥಳ**

bcead



www.shikarat.com

**36.** Choose the correct answer of the following simple sentence after its transformation to compound sentence :

*Besides robbing the poor child, he also murdered her.*

(1) He robbed the child, he murdered her.
(2) He not only robbed the poor child but also murdered her.
(3) Besides he murdered the poor child, he also robbed her.
(4) None of the above

**37.** Match the following :

| | | | |
|---|---|---|---|
| a. | Fond | i. | on |
| b. | Depend | ii. | with |
| c. | Angry | iii. | to |
| d. | Complain | iv. | of |

(1) a-i, b-ii, c-iii, d-iv
(2) a-iii, b-iv, c-ii, d-i
(3) a-iv, b-iii, c-i, d-ii
(4) a-iv, b-i, c-ii, d-iii

**38.** Name the Relative pronoun in the sentence given below :

I, who am your king, will lead you.

(1) I
(2) who
(3) your
(4) you

**39.** In the following question, a paragraph or a sentence has been broken up into different parts. The parts have been scrambled and numbered as given below. Choose the correct order of these parts from the given alternatives :

a. it is of vital importance
b. if this cannot be prevented
c. Since man depends for his food
d. upon articles
e. that none of this soil should be wasted
f. produced from the earth's layer of fertile soil

(1) c, a, b, d, f, e
(2) c, a, e, d, f, b
(3) c, d, f, a, e, b
(4) c, e, a, b, f, d

**Space for Rough Work / ಕಚ್ಚಾ ಕಾರ್ಯಕ್ಕೆ ಸ್ಥಳ**



www.shikarat.com

**40.** Fill in the blanks :

The receptionist _____ the information desk was both smart _____ polite.

(1) in, but (2) at, and

(3) at, but (4) within, although

**41.** For a professional sportsperson, fitness is a must.

Choose the correct question tag for the given statement.

(1) Isn't he? (2) Isn't it?

(3) Doesn't it? (4) Mustn't it?

**42.** Change the following statement to Reported Speech :

Ramu said, "My classmate wrote a letter to the Minister."

(1) Ramu said that his classmate had written a letter to the Minister.

(2) Ramu said that my classmate has written a letter to the Minister.

(3) Ramu said that his classmate was writing a letter to the Minister.

(4) Ramu said his classmate had wrote a letter to the Minister.

**43.** Identify the appropriate prefix and fill in the blanks given in the sentence.

It is very difficult to _____stand the onslaught of terrorist attack.

(1) under (2) with (3) un (4) inter

**44.** Fill in the blank :

_____ a big hue and cry, the international airport was finally opened for the public.

(1) Because

(2) Amid

(3) Between

(4) Toward

**45.** Fill in the blanks.

The _____ announced the _____ of the sports competition held in the college last week.

(1) principle, prices (2) principal, prices

(3) principal, prizes (4) principle, prizes

**Space for Rough Work / ಕಚ್ಚಾ ಕಾರ್ಯಕ್ಕೆ ಸ್ಥಳ**



www.shikarat.com

**46.** Fill in the blank.

It was warm, so I _____ my jacket.

(1) took out (2) took of

(3) took off (4) took away

**47.** Fill in the blank with the most appropriate alternative.

Many accidents _____ by dangerous driving.

(1) is caused (2) have caused

(3) are caused (4) has been caused

**48.** Choose the right question tag for the given sentence.

Kumar hardly attends functions, _____ ?

(1) doesn't he (2) didn't he

(3) does he (4) did he

**49.** Fill in the blank.

He filed a civil _____ against Mr. Chopra.

(1) suit (2) suite (3) soot (4) shout

**50.** Choose the alternative which best expresses the meaning of the idiom/phrase given below :

*A storm in a teacup*

(1) A great noise

(2) A danger signal

(3) Much excitement over something trivial

(4) An unexpected event

**51.** In the following question some part of the sentence may have errors. Find out which part of the sentence has an error and select the appropriate option. If the sentence is free from error, select 'No error'.

One of the student / attended / the international seminar held in Dubai. / No error

a b c d

(1) a – One of the student

(2) b – attended

(3) c – the international seminar held in Dubai.

(4) d – No error

**Space for Rough Work / ಕಚ್ಚಾ ಕಾರ್ಯಕ್ಕೆ ಸ್ಥಳ**



www.shikarat.com

52. Pick out the opposite meaning or antonym of the word given below :

*Predecessor*

(1) Processor (2) Compressor
(3) Successor (4) Oppressor

53. Choose the misspelt word.

(1) Chrysanthemum (2) Chastisement
(3) Conflagration (4) Constelation

54. Out of the four alternatives, choose the one which can be substituted for the given words.

*The period between two reigns*

(1) Era (2) Intermission
(3) Anachronism (4) Interregnum

55. Choose the most appropriate meaning of the word from among the four options.

*Sagacious*

(1) Sensible (2) Spontaneous
(3) Disciplined (4) Helpful

56. Choose the right word to fill the blank.

Transfer the liquid into the vessel using a _____.

(1) Ciphon (2) Sciphon (3) Sciphan (4) Siphon

***Directions :*** In the following passage there are blanks, each of which has been numbered. These numbers are printed below the passage and against each, some words are suggested, one of which fits the blank appropriately. Find out the appropriate words [Refer the same paragraph given below for questions no. **57** to **60**].

Women have __(57)__ made __(58)__ in the corporate workplace but certainly not as much as they had expected. We have new laws, rules and __(59)__ relating to women in the workplace but what we have not changed much is the male __(60)__.

57. (1) perhaps (2) seldom (3) optimistically (4) undoubtedly
58. (1) progress (2) efforts (3) attempts (4) decisions
59. (1) activities (2) cases (3) policies (4) problems
60. (1) hatred (2) patterns (3) achievements (4) behaviour

**Space for Rough Work / ಕಚ್ಚಾ ಕಾರ್ಯಕ್ಕೆ ಸ್ಥಳ**



www.shikarat.com

61. Choose the description which describes the given word most appropriately.

*Exodus*

(1) Movement of very few people from one place to another.
(2) Large scale departure of people from one place to another.
(3) Expulsion of people from a country.
(4) Arrival of a large group of foreigners to a country.

62. Fill in the blanks.

Her work as a translator underscores her commitment _____ cultural dialogue. She has succeeded in bringing European and American sentiments _____ the Indian context.

(1) with, to (2) on, in (3) to, into (4) about, to

63. Find the correctly spelt word from the following.

(1) Supernumarary
(2) Supernumerary
(3) Suparnumerary
(4) Supernuameracy

64. Change the following statement to Reported Speech.

The mother said to the son, "I cannot pay you the pocket money."

(1) The mother told the son that he could not be paid the pocket money.
(2) The mother told the son that she could not pay him the pocket money.
(3) The mother forbade the son to pay the pocket money.
(4) The mother warned the son that she cannot pay him the pocket money.

65. Fill in the blank.

The President paused for a moment and then _____.

(1) goes on talking
(2) went on talking
(3) gone on talking
(4) goes to talking

66. Choose the appropriate option which best expresses the meaning of the given idiom that is underlined.

Whenever I meet him he *pulls a long face*.

(1) looks angry
(2) looks cheerful
(3) looks gloomy
(4) looks indifferent

Space for Rough Work / ಕಚ್ಚಾ ಕಾರ್ಯಕ್ಕೆ ಸ್ಥಳ



www.shikarat.com

67. Identify the appropriate phrasal verb to fill in the blank in the given sentence.

You are walking too fast. I can't _____ you.

(1) keep up with (2) keep up from

(3) keep up (4) keep up to

68. In the following question, choose from the given words below the two sentences, that word which has the same meaning and can be used in the same context as the part given underlined in both the sentences :

I. Avinash was the first suspect in that case.

II. The driver decided to tune the engine before going to sleep that day.

(1) major (2) suffer (3) counter (4) prime

69. Match the items in List I with their definitions in List II.

| | *List I* | | *List II* |
|---|---|---|---|
| a. | A dermatologist is | i. | a disease which causes loss of memory |
| b. | A thermometer is | ii. | an animal which lives both on land and in water |
| c. | Amnesia is | iii. | an instrument which measures temperature |
| d. | An amphibian is | iv. | a doctor who treats skin diseases |

(1) a-ii, b-iii, c-iv, d-i (2) a-iv, b-iii, c-i, d-ii

(3) a-i, b-iv, c-ii, d-iii (4) a-iii, b-iv, c-ii, d-i

70. In the following question, there are six sentences marked. $S_1$, $S_6$, P, Q, R, S. The positions of $S_1$ and $S_6$ are fixed. You are required to choose one of the four alternatives which would be the most logical sequence of the sentences in the passage.

$S_1$ : Ram Mohan Roy was associated with several newspapers.

P : Many educationists protested vigorously against these measures.

Q : But this came to grief soon after the enactment in 1823 of new measures for the control of the press.

R : He brought out a bilingual, Bengali-English magazine.

S : Later, desiring an all-India circulation, he published a weekly in Persian, which was recognised then as the language of the cultured classes all over India.

$S_6$ : Ram Mohan Roy petitioned the King-in-Council in England.

(1) QPRS (2) RQPS (3) RSPQ (4) RSQP

Space for Rough Work / ಕಚ್ಚಾ ಕಾರ್ಯಕ್ಕೆ ಸ್ಥಳ



www.shikarat.com

71. Arrange the following in their speed of access from fastest to the slowest :

RAM, Registers, Secondary storage, Cache

(1) Registers → Cache → RAM → Secondary storage

(2) RAM → Cache → Registers → Secondary storage

(3) Secondary storage → Registers → Cache → RAM

(4) Cache → Registers → Secondary storage → RAM

72. With respect to Interpreter, which of the following sentences are "True" ?

a. Interpreter translates high language to machine language.

b. Interpreter translates one sentence at a time.

c. Interpreter does not execute a sentence immediately after the translation.

d. Interpreter translates entire program into object program at once.

(1) a and b are true

(2) a and c are true

(3) a, b and c are true

(4) c and d are true

73. Match the type of tool with their example:

| | | | |
|---|---|---|---|
| a. | Remote workforce | i. | Adobe Sign |
| b. | e-signature | ii. | Google Drive |
| c. | Security | iii. | AWS Cloud |
| d. | Cloud computing | iv. | Kali Linux |

(1) a-i, b-ii, c-iii, d-iv

(2) a-iv, b-iii, c-ii, d-i

(3) a-ii, b-i, c-iv, d-iii

(4) a-iii, b-iv, c-ii, d-i

74. Expand EDVAC :

(1) Electronic Discrete Variable Automatic Computer

(2) Electronic Discrete Volatile Automatic Computer

(3) Electronic Duplex Variable Automatic Computer

(4) Electronic Duplex Volatile Arithmetic Computer

Space for Rough Work / ಕಚ್ಚಾ ಕಾರ್ಯಕ್ಕೆ ಸ್ಥಳ



www.shikarat.com

71. ಆಕ್ಸಸ್ ಮಾಡುವ ವೇಗವನ್ನು ಪರಿಗಣಿಸಿ ಈ ಕೆಳಗಿನವುಗಳನ್ನು ಅತಿ ವೇಗದಿಂದ ಪ್ರಾರಂಭಿಸಿ, ನಿಧಾನ ಗತಿಯ ಕಡೆಗೆ ಜೋಡಿಸಿ :

RAM, ರಿಜಿಸ್ಟರ್ಸ್, ಸೆಕಂಡರಿ ಸ್ಟೋರೆಜ್, ಕ್ಯಾಶ್

(1) ರಿಜಿಸ್ಟರ್ಸ್ → ಕ್ಯಾಶ್ → RAM → ಸೆಕಂಡರಿ ಸ್ಟೋರೆಜ್

(2) RAM → ಕ್ಯಾಶ್ → ರಿಜಿಸ್ಟರ್ಸ್ → ಸೆಕಂಡರಿ ಸ್ಟೋರೆಜ್

(3) ಸೆಕಂಡರಿ ಸ್ಟೋರೆಜ್ → ರಿಜಿಸ್ಟರ್ಸ್ → ಕ್ಯಾಶ್ → RAM

(4) ಕ್ಯಾಶ್ → ರಿಜಿಸ್ಟರ್ಸ್ → ಸೆಕಂಡರಿ ಸ್ಟೋರೆಜ್ → RAM

72. ಇಂಟರ್‌ಪ್ರಿಟರ್‌ಗೆ ಸಂಬಂಧಿಸಿದಂತೆ ಈ ಕೆಳಗಿನ ಯಾವ ಹೇಳಿಕೆಗಳು ಸರಿಯಾಗಿವೆ ?

a. ಇಂಟರ್‌ಪ್ರಿಟರ್‌ಗೆ ಹೈ ಲ್ಯಾಂಗ್ವೇಜ್‌ನಿಂದ ಮೆಷಿನ್ ಲ್ಯಾಂಗ್ವೇಜ್‌ಗೆ ಭಾಷಾಂತರ ಮಾಡುತ್ತದೆ.

b. ಇಂಟರ್‌ಪ್ರಿಟರ್‌ಗೆ ಒಂದು ಬಾರಿಗೆ ಒಂದೇ ವಾಕ್ಯವನ್ನು ಭಾಷಾಂತರ ಮಾಡುತ್ತದೆ.

c. ಇಂಟರ್‌ಪ್ರಿಟರ್‌ಗೆ ಭಾಷಾಂತರ ಮಾಡಿದ ಕೂಡಲೇ ವಾಕ್ಯವನ್ನು ಎಕ್ಸಿಕ್ಯೂಟ್ ಮಾಡುವುದಿಲ್ಲ.

d. ಇಂಟರ್‌ಪ್ರಿಟರ್‌ಗೆ ಸಂಪೂರ್ಣ ಪ್ರೋಗ್ರಾಂನ್ನು ಒಂದೇ ಬಾರಿಗೆ ಆಬ್ಜೆಕ್ಟ್ ಪ್ರೋಗ್ರಾಂಗೆ ಪರಿವರ್ತಿಸುತ್ತದೆ.

(1) a ಮತ್ತು b ಸರಿಯಾಗಿವೆ (2) a ಮತ್ತು c ಸರಿಯಾಗಿವೆ

(3) a, b ಮತ್ತು c ಸರಿಯಾಗಿವೆ (4) c ಮತ್ತು d ಸರಿಯಾಗಿವೆ

73. ಈ ಕೆಳಗಿನ ಆಫೀಸ್ ಆಟೋಮೇಶನ್ ಟೂಲ್ ನ ವಿಧವನ್ನು ಅವುಗಳ ಉದಾಹರಣೆಯೊಂದಿಗೆ ಹೊಂದಿಸಿ ಬರೆಯಿರಿ :

| | | | |
|---|---|---|---|
| a. | ರಿಮೋಟ್ ವರ್ಕ್‌ಫೋರ್ಸ್ | i. | ಅಡೋಬ್ ಸೈನ್ |
| b. | ಇ-ಸಿಗ್ನೇಚರ್ | ii. | ಗೂಗಲ್ ಡ್ರೈವ್ |
| c. | ಸೆಕ್ಯೂರಿಟಿ | iii. | AWS ಕ್ಲೌಡ್ |
| d. | ಕ್ಲೌಡ್ ಕಂಪ್ಯೂಟಿಂಗ್ | iv. | ಕಾಲಿ ಲೈನಕ್ಸ್ |

(1) a-i, b-ii, c-iii, d-iv (2) a-iv, b-iii, c-ii, d-i

(3) a-ii, b-i, c-iv, d-iii (4) a-iii, b-iv, c-ii, d-i

74. EDVAC ನ ವಿಸ್ತೃತ ರೂಪ:

(1) ಎಲೆಕ್ಟ್ರಾನಿಕ್ ಡಿಸ್ಕ್ರೀಟ್ ವೇರಿಯಬಲ್ ಆಟೋಮೆಟಿಕ್ ಕಂಪ್ಯೂಟರ್

(2) ಎಲೆಕ್ಟ್ರಾನಿಕ್ ಡಿಸ್ಕ್ರೀಟ್ ವೊಲಟೈಲ್ ಆಟೋಮೆಟಿಕ್ ಕಂಪ್ಯೂಟರ್

(3) ಎಲೆಕ್ಟ್ರಾನಿಕ್ ಡ್ಯುಪ್ಲೆಕ್ಸ್ ವೇರಿಯಬಲ್ ಆಟೋಮೆಟಿಕ್ ಕಂಪ್ಯೂಟರ್

(4) ಎಲೆಕ್ಟ್ರಾನಿಕ್ ಡ್ಯುಪ್ಲೆಕ್ಸ್ ವೊಲಟೈಲ್ ಅರ್ಥಮೆಟಿಕ್ ಕಂಪ್ಯೂಟರ್

Space for Rough Work / ಕಚ್ಚಾ ಕಾರ್ಯಕ್ಕೆ ಸ್ಥಳ



www.shikarat.com

75. ICs with VLSI technology are used in _____.

(1) Second Generation Computers
(2) Third Generation Computers
(3) Fourth Generation Computers
(4) Fifth Generation Computers

76. Select the ***incorrect*** statement/statements :

a. Firewall and antivirus are same.

b. Firewall acts as a barrier between the computer and Internet traffic.

c. Antivirus is designed to detect malicious software.

d. Firewall and antivirus can be combined to offer robust protection against cyber attacks.

(1) Only d
(2) Only c
(3) a and b only
(4) Only a

77. The NIC – Network Interface Card is a hardware device which _____.

(1) stores the IP addresses
(2) connects a computer to a network, both functionally and physically
(3) stores the IP addresses of the computers in LAN
(4) acts like a firewall

78. Match the following :

| | | | |
|---|---|---|---|
| a. | Linker | i. | A software which places the object code from secondary memory into main memory |
| b. | Loader | ii. | A program that translates high-level source code into machine code |
| c. | Compiler | iii. | A software which links modules or program segments together |
| d. | Interpreter | iv. | A program that translates an instruction of high-level program and executes it immediately before translating next instruction |

(1) a-iii, b-i, c-ii, d-iv
(2) a-iii, b-ii, c-i, d-iv
(3) a-ii, b-iii, c-iv, d-i
(4) a-iii, b-i, c-iv, d-ii

Space for Rough Work / ಕಚ್ಚಾ ಕಾರ್ಯಕ್ಕೆ ಸ್ಥಳ



www.shikarat.com

75. VLSI ತಂತ್ರಜ್ಞಾನ ಸಹಿತ ಐ ಸಿ ಗಳನ್ನು _____ ನಲ್ಲಿ ಬಳಸಲಾಗಿದೆ.

(1) ಎರಡನೇ ಪೀಳಿಗೆ ಗಣಕಯಂತ್ರಗಳು
(2) ಮೂರನೇ ಪೀಳಿಗೆ ಗಣಕಯಂತ್ರಗಳು
(3) ನಾಲ್ಕನೇ ಪೀಳಿಗೆ ಗಣಕಯಂತ್ರಗಳು
(4) ಐದನೇ ಪೀಳಿಗೆ ಗಣಕಯಂತ್ರಗಳು

76. ತಪ್ಪಾದ ಹೇಳಿಕೆ/ಹೇಳಿಕೆಗಳನ್ನು ಗುರುತಿಸಿ :

a. Firewall ಮತ್ತು Antivirus ಒಂದೇ ಕೆಲಸವನ್ನು ಮಾಡುತ್ತವೆ.
b. ಕಂಪ್ಯೂಟರ್ ಮತ್ತು ಅಂತರ್ಜಾಲಗಳ ನಡುವೆ Firewall ತಡೆ ಗೋಡೆಯಾಗಿ ಕಾರ್ಯನಿರ್ವಹಿಸುತ್ತದೆ.
c. Antivirus ಕಂಪ್ಯೂಟರ್ ನಲ್ಲಿರುವ malicious software ನಿಂದ ಕಂಪ್ಯೂಟರ್ ಅನ್ನು ರಕ್ಷಿಸುತ್ತದೆ.
d. Firewall ಮತ್ತು antivirus ಅನ್ನು ಒಟ್ಟಾಗಿ ಉಪಯೋಗಿಸಿ cyber attack ಗಳಿಂದ ಭದ್ರ ರಕ್ಷಣೆ ಪಡೆಯಬಹುದು.

(1) d ಮಾತ್ರ
(2) c ಮಾತ್ರ
(3) a ಮತ್ತು b ಮಾತ್ರ
(4) a ಮಾತ್ರ

77. NIC – ನೆಟ್‌ವರ್ಕ್ ಇಂಟರ್‌ಫೇಸ್ ಕಾರ್ಡನ್ನು _____ ಗಾಗಿ ಬಳಸಲಾಗುತ್ತದೆ.

(1) ಐ ಪಿ ವಿಳಾಸಗಳನ್ನು ಶೇಖರಿಸಲು
(2) ಕಂಪ್ಯೂಟರ್ ನೆಟ್‌ವರ್ಕ್ ಅನ್ನು ಕ್ರಿಯಾತ್ಮಕವಾಗಿ ಹಾಗೂ ಭೌತಿಕವಾಗಿ ಸಂಪರ್ಕಿಸುತ್ತದೆ
(3) ಲ್ಯಾನ್‌ನ (LAN) ಲ್ಲಿರುವ ಐ ಪಿ ವಿಳಾಸಗಳನ್ನು ಶೇಖರಿಸಲು
(4) ಫೈರ್‌ವಾಲ್ ರೀತಿ ಕಾರ್ಯ ನಿರ್ವಹಿಸಲು

78. ಹೊಂದಿಸಿ ಬರೆಯಿರಿ :

| | | | |
|---|---|---|---|
| a. | ಲಿಂಕರ್ | i. | ಆಬ್ಜೆಕ್ಟ್ ಕೋಡನ್ನು ಸೆಕೆಂಡರಿ ಮೆಮೋರಿಯಿಂದ ಪ್ರೈಮರಿ ಮೆಮೋರಿಗೆ ವರ್ಗಾಯಿಸುವ ತಂತ್ರಾಂಶ |
| b. | ಲೋಡರ್ | ii. | ಹೈ ಲೆವಲ್ ಸೋರ್ಸ್ ಕೋಡ್ ಅನ್ನು ಮೆಷಿನ್ ಲೆವೆಲ್ ಕೋಡ್‌ಗೆ ಪರಿವರ್ತಿಸುವ ತಂತ್ರಾಂಶ/ಪ್ರೋಗ್ರಾಂ |
| c. | ಕಂಪೈಲರ್ | iii. | ಮೊಡ್ಯುಲ್‌ಗಳು ಅಥವಾ ಪ್ರೋಗ್ರಾಂ ತುಕಡಿಗಳನ್ನು ಜೋಡಿಸುವ ತಂತ್ರಾಂಶ |
| d. | ಇಂಟರ್‌ಪ್ರಿಟರ್ | iv. | ಹೈಲೆವಲ್ ಸೋರ್ಸ್ ಕೋಡ್ ಅನ್ನು ಮೆಷಿನ್ ಲೆವೆಲ್ ಭಾಷೆಗೆ ಒಂದು ವಾಕ್ಯ ಒಂದು ಸಲ ಪರಿವರ್ತಿಸಿ, ಆ ವಾಕ್ಯವನ್ನು ಎಕ್ಸಿಕ್ಯೂಟ್ ಮಾಡಿದ ನಂತರ ಮುಂದಿನ ವಾಕ್ಯವನ್ನು ಪರಿವರ್ತಿಸುವ ತಂತ್ರಾಂಶ |

(1) a-iii, b-i, c-ii, d-iv
(2) a-iii, b-ii, c-i, d-iv
(3) a-ii, b-iii, c-iv, d-i
(4) a-iii, b-i, c-iv, d-ii

Space for Rough Work / ಕಚ್ಚಾ ಕಾರ್ಯಕ್ಕೆ ಸ್ಥಳ



www.shikarat.com

79. Which function is used to enter the current time in a worksheet cell?

(1) =Today()

(2) =Now()

(3) =Time()

(4) =CurrentTime()

80. Word Processor is an example for

(1) Hardware

(2) Application Software

(3) Firmware

(4) System Software

81. Choose the advantages offered by digital signature.

a. Identifies the signatory

b. Maintains integrity of signed data

c. Prevents forgery or impersonation

d. Encrypts the data

Choose the correct answer from the following codes :

(1) b and c only

(2) a and b only

(3) Only d

(4) a, b and c

Space for Rough Work / ಕಚ್ಚಾ ಕಾರ್ಯಕ್ಕೆ ಸ್ಥಳ



www.shikarat.com

79. ವರ್ಕ್‌ಶೀಟ್ ಸೆಲ್‌ನಲ್ಲಿ ಈ ಕೆಳಗಿನ ಯಾವ ಫಂಕ್ಷನ್ ಬಳಿಸಿ ಈ ಕ್ಷಣದ ಸಮಯವನ್ನು ನಮೂದಿಸಬಹುದು ?

(1) =Today()

(2) =Now()

(3) =Time()

(4) =CurrentTime()

80. ವರ್ಡ್ ಪ್ರೊಸೆಸರ್ ಈ ಕೆಳಗಿನ ಯಾವುದಕ್ಕೆ ಉದಾಹರಣೆ ?

(1) ಹಾರ್ಡ್‌ವೇರ್

(2) ಅಪ್ಲಿಕೇಷನ್ ಸಾಫ್ಟವೇರ್

(3) ಫರ್ಮವೇರ್

(4) ಸಿಸ್ಟಂ ಸಾಫ್ಟವೇರ್

81. Digital signature ನಿಂದ ಆಗುವ ಪ್ರಯೋಜನಗಳನ್ನು ಆರಿಸಿ:

a. Signatory ಅನ್ನು ಪತ್ತೆ ಹಚ್ಚಬಹುದು

b. Sign ಮಾಡಿದ ಡೇಟಾದಲ್ಲಿ ಬದಲಾವಣೆ ಮಾಡಿಲ್ಲವೆಂದು ಖಾತರಿ ಪಡಿಸಿಕೊಳ್ಳಬಹುದು

c. ನಕಲು (Forgery) ಮತ್ತು Impersonation ಅನ್ನು ತಡೆಗಟ್ಟಬಹುದು

d. ಡೇಟಾವನ್ನು Encrypt ಮಾಡಬಹುದು

ಈ ಕೆಳಗಿನ ಆಯ್ಕೆಗಳಿಂದ ಸರಿಯಾದ ಉತ್ತರವನ್ನು ಗುರುತಿಸಿರಿ :

(1) b ಮತ್ತು c ಮಾತ್ರ

(2) a ಮತ್ತು b ಮಾತ್ರ

(3) d ಮಾತ್ರ

(4) a, b ಮತ್ತು c

Space for Rough Work / ಕಚ್ಚಾ ಕಾರ್ಯಕ್ಕೆ ಸ್ಥಳ



www.shikarat.com

82. 192.168.0.397 is an invalid IP address because:

a. It starts with 192

b. It has 0

c. It has a number less than 500

d. Any octal number cannot be more than 255

Choose the correct answer from the following codes :

(1) Only d

(2) Only c

(3) a and b only

(4) a and d only

83. In Microsoft Windows the file names may contain maximum up to _____ characters.

(1) 199

(2) 254

(3) 255

(4) 234

84. A _____ in the network security takes place when one entity pretends to be a different entity.

(1) Replay

(2) Modification of messages

(3) Masquerade

(4) Denial of service

Space for Rough Work / ಕಚ್ಚಾ ಕಾರ್ಯಕ್ಕೆ ಸ್ಥಳ



www.shikarat.com

82. 192.168.0.397 ತಪ್ಪಾದ ಐ ಪಿ ಏಕೆಂದರೆ.

a. 192 ರಿಂದ ಶುರು ಆಗುತ್ತದೆ

b. ಐಪಿ ವಿಳಾಸದಲ್ಲಿ 0 ಇದೆ

c. ಒಂದು ಸಂಖ್ಯೆ 500 ಕ್ಕಿಂತ ಕಡಿಮೆ ಇದೆ

d. ಯಾವುದೇ ಆಕ್ಟಲ್ (octal) ಸಂಖ್ಯೆಯು 255 ಕ್ಕಿಂತ ಹೆಚ್ಚಾಗಿರಬಾರದು

ಈ ಕೆಳಗಿನ ಆಯ್ಕೆಗಳಿಂದ ಸರಿಯಾದ ಉತ್ತರವನ್ನು ಗುರುತಿಸಿರಿ :

(1) d ಮಾತ್ರ

(2) c ಮಾತ್ರ

(3) a ಮತ್ತು b ಮಾತ್ರ

(4) a ಮತ್ತು d ಮಾತ್ರ

83. ಮೈಕ್ರೋಸಾಫ್ಟ್ ವಿಂಡೋಸ್ ತಂತ್ರಾಂಶದಲ್ಲಿ, ಫೈಲ್ ಹೆಸರುಗಳಿಗೆ ಇರಬಹುದಾದ ಗರಿಷ್ಠ ಕ್ಯಾರೆಕ್ಟರ್‌ಗಳು _____ .

(1) 199

(2) 254

(3) 255

(4) 234

84. ನೆಟ್‌ವರ್ಕ್ ಸೆಕ್ಯೂರಿಟಿಯಲ್ಲಿ ಒಂದು ಎಂಟಿಟಿ ಇನ್ನೊಂದು ಎಂಟಿಟಿಯಾಗಿ ವರ್ತಿಸಿದರೆ _____ ಆಗುತ್ತದೆ.

(1) ರಿಪ್ಲೇ

(2) ಮೋಡಿಫಿಕೇಶನ್ ಆಫ್ ಮೆಸೇಜಸ್

(3) ಮಾಸ್ಕ್ವೆರೇಡ್

(4) ಡಿನೇಯಲ್ ಆಫ್ ಸರ್ವಿಸ್

Space for Rough Work / ಕಚ್ಚಾ ಕಾರ್ಯಕ್ಕೆ ಸ್ಥಳ



SHIKARAT.COM

www.shikarat.com

85. Based on the "access time", arrange the following in ascending order :

a. SSD

b. HDD

c. Main Memory

d. Cache Memory

(1) d, b, c, a (2) a, b, c, d

(3) d, c, a, b (4) c, d, a, b

86. Which of the following is true with respect to Read Only Memory (ROM) ?

a. Data stored in ROM and PROM chip cannot be altered by user.

b. A user can erase data from EPROM.

c. EEPROM is also known as flash memory.

d. In EEPROM data cannot be erased.

(1) a and c are correct

(2) Only b is correct

(3) c and d are correct

(4) a, b and c are correct

87. The core of an Operating System (OS) is known as :

(1) Shell

(2) Kernel

(3) MS-DOS

(4) Console

88. In an E-R diagram, double lines indicate

(1) Cardinality

(2) Total participation

(3) Multiple participation

(4) Single participation

Space for Rough Work / ಕಚ್ಚಾ ಕಾರ್ಯಕ್ಕೆ ಸ್ಥಳ



www.shikarat.com

85. "ಅಕ್ಸೆಸ್ ಟೈಮ್" ಆಧಾರದ ಮೇಲೆ ಈ ಕೆಳಗಿನವುಗಳನ್ನು ಏರಿಕೆ ಕ್ರಮದಲ್ಲಿ ಜೋಡಿಸಿ ಬರೆಯಿರಿ :

a. ಎಸ್ ಎಸ್ ಡಿ

b. ಎಚ್ ಡಿ ಡಿ

c. ಮೇನ್ ಮೆಮೊರಿ

d. ಕ್ಯಾಶೆ ಮೆಮೊರಿ

(1) d, b, c, a
(2) a, b, c, d
(3) d, c, a, b
(4) c, d, a, b

86. ರೀಡ್ ಓನ್ಲಿ ಮೆಮೊರಿ (ROM) ಗೆ ಸಂಬಂಧಿಸಿದಂತೆ, ಈ ಕೆಳಗಿನವುಗಳಲ್ಲಿ ಯಾವುವು ಸರಿಯಾಗಿವೆ ?

a. ROM ಮತ್ತು PROM ಚಿಪ್ ನಲ್ಲಿ ಶೇಖರಿಸಲಾದ ಡೇಟಾವನ್ನು ಬದಲಾಯಿಸಲು ಸಾಧ್ಯವಿಲ್ಲ.

b. EPROM ನಲ್ಲಿ ಶೇಖರಿಸಲಾದ ಡೇಟಾವನ್ನು ಬಳಕೆದಾರ ಅಳಿಸಿಹಾಕಲು ಸಾಧ್ಯವಿದೆ.

c. EEPROM ನ್ನು ಫ್ಲ್ಯಾಷ್ ಮೆಮೊರಿ ಎಂದು ಕರೆಯುತ್ತಾರೆ.

d. EEPROM ನಲ್ಲಿ ಶೇಖರಿಸಲಾದ ಡೇಟಾವನ್ನು ಅಳಿಸಿಹಾಕಲು ಸಾಧ್ಯವಿಲ್ಲ.

(1) a ಮತ್ತು c ಸರಿಯಾಗಿವೆ

(2) b ಮಾತ್ರ ಸರಿಯಾಗಿದೆ

(3) c ಮತ್ತು d ಸರಿಯಾಗಿವೆ

(4) a, b ಮತ್ತು c ಸರಿಯಾಗಿವೆ

87. ಅಪರೇಟಿಂಗ್ ಸಿಸ್ಟಮ್ (OS) ನ ಕೋರ್ ಎಂದರೇನು ?

(1) ಶೆಲ್

(2) ಕರ್ನಲ್

(3) ಎಂಎಸ್-ಡಾಸ್

(4) ಕಂಸೋಲ್

88. E-R ಡಯಾಗ್ರಾಮ್ ನಲ್ಲಿ ಎರಡು ಸಮಾನಾಂತರ ರೇಖೆಗಳು ಏನನ್ನು ಸೂಚಿಸುತ್ತವೆ ?

(1) ಕಾರ್ಡಿನಾಲಿಟಿ

(2) ಟೋಟಲ್ ಪಾರ್ಟಿಸಿಪೇಷನ್

(3) ಮಲ್ಟಿಪಲ್ ಪಾರ್ಟಿಸಿಪೇಷನ್

(4) ಸಿಂಗಲ್ ಪಾರ್ಟಿಸಿಪೇಷನ್

Space for Rough Work / ಕಚ್ಚಾ ಕಾರ್ಯಕ್ಕೆ ಸ್ಥಳ



www.shikarat.com

**89.** Select the correct statement/statements :

a. Microsoft Edge, Safari, Adobe Flash, Google Chrome are examples of browsers.

b. Mbps stands for Mega bytes per second and MBps stands for Mega bits per second.

c. 2 GB = 1024 MB

d. Ubuntu, Red Hat Enterprise Linux, and Windows XP are examples of Operating Systems.

(1) a only (2) b and d only

(3) a and c only (4) d only

**90.** Section 65 of IT Act 2000 deals with :

(1) Tampering with documents

(2) Hacking

(3) Acts of cyber terrorism

(4) Using other person's email ID

**91.** Match the following List I and List II :

| | *List I* | | *List II* |
|---|---|---|---|
| a. | Auxiliary memory | i. | EEPROM |
| b. | Impact printer | ii. | Laser Printer |
| c. | Flash memory | iii. | Dot Matrix Printer |
| d. | Non-impact printer | iv. | HDD |

(1) a-i, b-iii, c-iv, d-ii (2) a-iv, b-ii, c-i, d-iii

(3) a-iv, b-iii, c-i, d-ii (4) a-i, b-ii, c-iv, d-iii

**92.** State whether the following statements are True or False with respect to Database :

a. A view is a single table that is derived from other tables.

b. Data in views are always physically stored.

(1) a – True, b – True (2) a – True, b – False

(3) a – False, b – True (4) a – False, b – False

**Space for Rough Work / ಕಚ್ಚಾ ಕಾರ್ಯಕ್ಕೆ ಸ್ಥಳ**



www.shikarat.com

89. ಸರಿಯಾದ ಹೇಳಿಕೆ/ಹೇಳಿಕೆಗಳನ್ನು ಆಯ್ಕೆಮಾಡಿ :

a. ಮೈಕ್ರೋಸಾಫ್ಟ್ ಎಡ್ಜ್, ಸಫಾರಿ, ಅಡೋಬ್ ಫ್ಲ್ಯಾಶ್, ಗೂಗಲ್ ಕ್ರೋಮ್ ಇವುಗಳು ಬ್ರೌಸರ್ ನ ಉದಾಹರಣೆಗಳಾಗಿರುತ್ತವೆ.

b. Mbps ಎಂದರೆ ಮೆಗಾ ಬೈಟ್ಸ್ ಪರ್ ಸೆಕೆಂಡ್ ಮತ್ತು MBps ಎಂದರೆ ಮೆಗಾ ಬಿಟ್ಸ್ ಪರ್ ಸೆಕೆಂಡ್.

c. 2 GB = 1024 MB

d. ಉಬುಂಟು, ರೆಡ್ ಹ್ಯಾಟ್ ಎಂಟರ್‌ಪ್ರೈಸಸ್ ಲಿನಕ್ಸ್ ಮತ್ತು ವಿಂಡೋಸ್ XP ಇವುಗಳು ಆಪರೇಟಿಂಗ್ ಸಿಸ್ಟಮ್ ಗಳ ಉದಾಹರಣೆಗಳು.

(1) a ಮಾತ್ರ
(2) b ಮತ್ತು d ಮಾತ್ರ
(3) a ಮತ್ತು c ಮಾತ್ರ
(4) d ಮಾತ್ರ

90. IT Act 2000 ಸೆಕ್ಷನ್ 65, ಈ ಕೆಳಗಿನ ಯಾವುದಕ್ಕೆ ಸಂಬಂಧಿಸಿದೆ ?

(1) ಡಾಕ್ಯುಮೆಂಟ್ ಅನ್ನು ಟ್ಯಾಂಪರ್ ಮಾಡುವುದು
(2) ಹ್ಯಾಕ್ ಮಾಡುವುದು
(3) ಸೈಬರ್ ಭಯೋತ್ಪಾದನಾ ಕೃತ್ಯಗಳು
(4) ಬೇರೊಬ್ಬರ ಇಮೇಲ್ ID ಅನ್ನು ಉಪಯೋಗಿಸುವುದು

91. ಕೆಳಗಿನ ಪಟ್ಟಿ I ಮತ್ತು ಪಟ್ಟಿ II ಅನ್ನು ಹೊಂದಿಸಿ :

| *ಪಟ್ಟಿ I* | *ಪಟ್ಟಿ II* |
|---|---|
| a. ಆಕ್ಸಿಲರಿ ಮೆಮೊರಿ | i. EEPROM |
| b. ಇಂಪ್ಯಾಕ್ಟ್ ಪ್ರಿಂಟರ್ | ii. ಲೇಸರ್ ಪ್ರಿಂಟರ್ |
| c. ಫ್ಲಾಶ್ ಮೆಮೊರಿ | iii. ಡಾಟ್ ಮ್ಯಾಟ್ರಿಕ್ಸ್ ಪ್ರಿಂಟರ್ |
| d. ನಾನ್-ಇಂಪ್ಯಾಕ್ಟ್ ಪ್ರಿಂಟರ್ | iv. HDD |

(1) a-i, b-iii, c-iv, d-ii
(2) a-iv, b-ii, c-i, d-iii
(3) a-iv, b-iii, c-i, d-ii
(4) a-i, b-ii, c-iv, d-iii

92. ಡಾಟಾಬೇಸ್‌ಗೆ ಸಂಬಂಧಿಸಿದ ಈ ಕೆಳಗಿನ ಹೇಳಿಕೆಗಳಲ್ಲಿ ಯಾವುದು ಸರಿ, ಯಾವುದು ತಪ್ಪು ಎಂದು ಗುರುತಿಸಿ :

a. ವ್ಯೂ ಎಂಬುದು ಉಳಿದ ಟೇಬಲ್ ಗಳಿಂದ ಡಿರೈವ್ ಮಾಡಲಾಗಿರುವ ಒಂದು ಟೇಬಲ್ ಆಗಿರುತ್ತದೆ.

b. ವ್ಯೂ ನಲ್ಲಿರುವ ದತ್ತಾಂಶಗಳು ಸದಾ ಭೌತಿಕವಾಗಿ ಸಂಗ್ರಹಿಸಲ್ಪಟ್ಟಿರುತ್ತದೆ.

(1) a – ಸರಿ, b – ಸರಿ
(2) a – ಸರಿ, b – ತಪ್ಪು
(3) a – ತಪ್ಪು, b – ಸರಿ
(4) a – ತಪ್ಪು, b – ತಪ್ಪು

Space for Rough Work / ಕಚ್ಚಾ ಕಾರ್ಯಕ್ಕೆ ಸ್ಥಳ



www.shikarat.com

**93.**

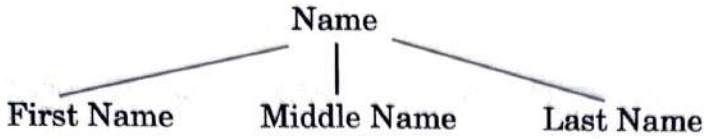


"Name" attribute in the above is an example for _____ type of attribute in database table.

(1) Simple (2) Composite

(3) Multivalued (4) Derived

**94.** Find the decimal equivalent of the octal number $(127.54)_8$.

(1) $(94.6489)_{10}$ (2) $(87.6875)_{10}$

(3) $(91.4956)_{10}$ (4) $(88.1459)_{10}$

**95.** Select the correct statement :

a. Valid numbers in binary number system are '0' and '1'.

b. Hexadecimal number system does not use the letter 'F'.

c. Octal number system has base 8.

d. ABCZH9 is a valid hexadecimal number.

(1) a and b only (2) b and d only

(3) a and d only (4) a and c only

**96.** Match the following List I and List II :

| | *List I* *Layers* | | *List II* *Packet Names* |
|---|---|---|---|
| a. | Application Layer | i. | Bits |
| b. | Transport Layer | ii. | Message |
| c. | Network Layer | iii. | Frame |
| d. | Data Link Layer | iv. | Segment/User datagram |
| e. | Physical Layer | v. | Datagram |

(1) a-iii, b-iv, c-v, d-i, e-ii (2) a-ii, b-iv, c-v, d-iii, e-i

(3) a-i, b-iii, c-iv, d-ii, e-v (4) a-iv, b-i, c-ii, d-iii, e-v

**Space for Rough Work / ಕಚ್ಚಾ ಕಾರ್ಯಕ್ಕೆ ಸ್ಥಳ**



www.shikarat.com

**93.**

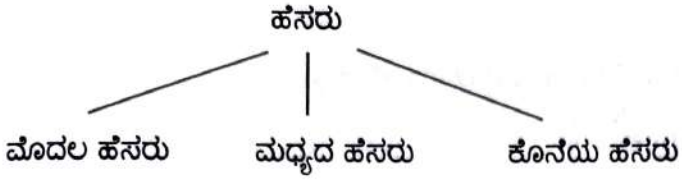


ಈ ಮೇಲಿನ ಉದಾಹರಣೆಯಲ್ಲಿ "ಹೆಸರು" ಎಂಬುದು ಯಾವ ತರಹದ ಆಟ್ರಿಬ್ಯೂಟ್ ಆಗಿದೆ ?

(1) ಸಿಂಪಲ್ (2) ಕಾಂಪೋಸಿಟ್

(3) ಮಲ್ಟಿವ್ಯಾಲ್ಯೂಡ್ (4) ಡಿರೈವ್ಡ್

**94.** $(127.54)_8$ ಆಕ್ಟಲ್ ಸಂಖ್ಯೆಯ ಡೆಸಿಮಲ್‌ಗೆ ಸಮಾಂತರ ಸಂಖ್ಯೆ ಯಾವುದು ?

(1) $(94.6489)_{10}$ (2) $(87.6875)_{10}$

(3) $(91.4956)_{10}$ (4) $(88.1459)_{10}$

**95.** ಸರಿಯಾದ ವಾಕ್ಯಗಳನ್ನು ಗುರುತಿಸಿ :

a. ಬೈನರಿ ನಂಬರ್ ವ್ಯವಸ್ಥೆಯಲ್ಲಿ '0' ಮತ್ತು '1' ಅಂಕಗಳು ಮಾನ್ಯವಾಗಿವೆ.

b. ಹೆಕ್ಸಾಡೆಸಿಮಲ್ ನಂಬರ್ ವ್ಯವಸ್ಥೆಯಲ್ಲಿ 'F' ಅನ್ನು ಉಪಯೋಗಿಸುವುದಿಲ್ಲ.

c. ಆಕ್ಟಲ್ ನಂಬರ್ ವ್ಯವಸ್ಥೆಯ ಬೇಸ್ (Base) 8 ಆಗಿರುತ್ತದೆ.

d. ABCZH9 ಒಂದು ಮಾನ್ಯ ಹೆಕ್ಸಾಡೆಸಿಮಲ್ ನಂಬರ್ ಆಗಿದೆ.

(1) a ಮತ್ತು b ಮಾತ್ರ (2) b ಮತ್ತು d ಮಾತ್ರ

(3) a ಮತ್ತು d ಮಾತ್ರ (4) a ಮತ್ತು c ಮಾತ್ರ

**96.** ಕೆಳಗಿನ ಪಟ್ಟಿ I ಮತ್ತು ಪಟ್ಟಿ II ಅನ್ನು ಹೊಂದಿಸಿ :

| | *ಪಟ್ಟಿ I* | | *ಪಟ್ಟಿ II* |
|---|---|---|---|
| | *ಲೇಯರ್‌ಗಳು* | | *ಪ್ಯಾಕೆಟ್ ಹೆಸರುಗಳು* |
| a. | ಅಪ್ಲಿಕೇಶನ್ ಲೇಯರ್ | i. | ಬಿಟ್ಸ್ |
| b. | ಟ್ರಾನ್ಸ್‌ಪೋರ್ಟ್ ಲೇಯರ್ | ii. | ಮೆಸೇಜ್ |
| c. | ನೆಟ್ವರ್ಕ್ ಲೇಯರ್ | iii. | ಫ್ರೇಮ್ |
| d. | ಡೇಟಾ ಲಿಂಕ್ ಲೇಯರ್ | iv. | ಸೆಗ್‌ಮೆಂಟ್/ಯೂಸರ್ ಡಾಟಾಗ್ರಾಮ್ (Segment/User datagram) |
| e. | ಫಿಸಿಕಲ್ ಲೇಯರ್ | v. | ಡಾಟಾಗ್ರಾಮ್ (Datagram) |

(1) a-iii, b-iv, c-v, d-i, e-ii (2) a-ii, b-iv, c-v, d-iii, e-i

(3) a-i, b-iii, c-iv, d-ii, e-v (4) a-iv, b-i, c-ii, d-iii, e-v

**Space for Rough Work / ಕಚ್ಚಾ ಕಾರ್ಯಕ್ಕೆ ಸ್ಥಳ**



www.shikarat.com

**97.** Match the following :

| | | | |
|---|---|---|---|
| a. | First Normal Form | i. | Full Functional Dependency |
| b. | Second Normal Form | ii. | Atomicity |
| c. | Third Normal Form | iii. | Non-trivial Functional Dependency |
| d. | BCNF | iv. | Transitive Dependency |

(1) a-i, b-iii, c-iv, d-ii
(2) a-ii, b-i, c-iv, d-iii
(3) a-i, b-ii, c-iii, d-iv
(4) a-iii, b-ii, c-iv, d-i

**98.** Match the following List I and List II :

| | *List I* | | *List II* |
|---|---|---|---|
| a. | Co-axial cable | i. | Cable covered with metal foil |
| b. | Unshielded twisted pair cable | ii. | Cable uses copper wire |
| c. | Optical fiber cable | iii. | RJ45 connector |
| d. | Shielded twisted pair cable | iv. | Transmits Data in the form of light |

(1) a-ii, b-iii, c-iv, d-i
(2) a-iii, b-i, c-ii, d-iv
(3) a-ii, b-iii, c-i, d-iv
(4) a-iv, b-iii, c-ii, d-i

**99.** _____ IP addresses use 8 bits for network and 24 bits for host.

(1) Class A
(2) Class B
(3) Class C
(4) Class D

**100.** Which layer functions as the Dialog Control and Synchronization in OSI model ?

(1) Presentation layer
(2) Network layer
(3) Session layer
(4) Data link layer

Space for Rough Work / ಕಚ್ಚಾ ಕಾರ್ಯಕ್ಕೆ ಸ್ಥಳ



34

www.shikarat.com

**97.** ಹೊಂದಿಸಿ ಬರೆಯಿರಿ :

| | | | |
|---|---|---|---|
| a. | ಫಸ್ಟ್ ನಾರ್ಮಲ್ ಫಾರಂ | i. | ಫುಲ್ ಫಂಕ್ಷನಲ್ ಡಿಪೆಂಡೆನ್ಸಿ |
| b. | ಸೆಕೆಂಡ್ ನಾರ್ಮಲ್ ಫಾರಂ | ii. | ಆಟೊಮಿಸಿಟಿ |
| c. | ಥರ್ಡ್ ನಾರ್ಮಲ್ ಫಾರಂ | iii. | ನಾನ್ ಟ್ರಿವಿಯಲ್ ಫಂಕ್ಷನಲ್ ಡಿಪೆಂಡೆನ್ಸಿ |
| d. | ಬಿ ಸಿ ಎನ್ ಎಫ್ | iv. | ಟ್ರಾನ್ಸಿಟಿವ್ ಡಿಪೆಂಡೆನ್ಸಿ |

(1) a-i, b-iii, c-iv, d-ii (2) a-ii, b-i, c-iv, d-iii
(3) a-i, b-ii, c-iii, d-iv (4) a-iii, b-ii, c-iv, d-i

**98.** ಕೆಳಗಿನ ಪಟ್ಟಿ I ಮತ್ತು ಪಟ್ಟಿ II ಅನ್ನು ಹೊಂದಿಸಿ :

| | *ಪಟ್ಟಿ I* | | *ಪಟ್ಟಿ II* |
|---|---|---|---|
| a. | ಕೋ-ಆಕ್ಸಿಯಲ್ ಕೇಬಲ್ | i. | ಕೇಬಲ್ ಕವರ್ಡ್ ವಿಥ್ ಮೆಟಲ್ ಫಾಯಿಲ್ |
| b. | ಅನಶೀಲ್ಡೆಡ್ ಟ್ವಿಸ್ಟೆಡ್ ಪೇರ್ ಕೇಬಲ್ | ii. | ಕಾಪರ್ ವೈರ್ ಬಳಸುತ್ತವೆ |
| c. | ಆಪ್ಟಿಕಲ್ ಫೈಬರ್ ಕೇಬಲ್ | iii. | RJ45 ಕನೆಕ್ಟರ್ |
| d. | ಶೀಲ್ಡೆಡ್ ಟ್ವಿಸ್ಟೆಡ್ ಪೇರ್ ಕೇಬಲ್ | iv. | ಬೆಳಕಿನ ರೂಪದಲ್ಲಿ ಡೇಟಾ ರವಾನಿಸುತ್ತದೆ |

(1) a-ii, b-iii, c-iv, d-i (2) a-iii, b-i, c-ii, d-iv
(3) a-ii, b-iii, c-i, d-iv (4) a-iv, b-iii, c-ii, d-i

**99.** _____ IP ವಿಳಾಸಗಳು ನೆಟ್‌ವರ್ಕ್‌ಗಾಗಿ 8 ಬಿಟ್‌ಗಳು ಮತ್ತು ಹೋಸ್ಟ್‌ಗಾಗಿ 24 ಬಿಟ್‌ಗಳನ್ನು ಬಳಸುತ್ತವೆ.

(1) ಕ್ಲಾಸ್ ಎ (2) ಕ್ಲಾಸ್ ಬಿ
(3) ಕ್ಲಾಸ್ ಸಿ (4) ಕ್ಲಾಸ್ ಡಿ

**100.** ಒ ಎಸ್ ಐ ಮಾದರಿಯಲ್ಲಿ ಈ ಕೆಳಗಿನ ಯಾವ ಲೇಯರ್ "ಡೈಲಾಗ್ ಕಂಟ್ರೋಲ್ ಮತ್ತು ಸಿಂಕ್ರೋನೈಜೇಷನ್" ಕೆಲಸವನ್ನು ಮಾಡುತ್ತದೆ ?

(1) ಪ್ರೆಸಂಟೇಷನ್ ಲೇಯರ್ (2) ನೆಟ್‌ವರ್ಕ್ ಲೇಯರ್
(3) ಸೆಷನ್ ಲೇಯರ್ (4) ಡೇಟಾ ಲಿಂಕ್ ಲೇಯರ್

**Space for Rough Work / ಕಚ್ಚಾ ಕಾರ್ಯಕ್ಕೆ ಸ್ಥಳ**



www.shikarat.com

# VAO2710P224

**Question Booklet Version Code**

**A1**

| Subject :- Paper-2 | | | | | |
|---|---|---|---|---|---|
| DATE | TIME | MAXIMUM MARKS | No. of Questions | TOTAL DURATION | MAXIMUM TIME FOR ANSWERING |
| **27-10-2024 SUNDAY** | **02.30 pm to 04.30 pm** | **100** | **100** | **150 Minutes** | **120 Minutes** |

| MENTION YOUR REGISTER NUMBER | QUESTION BOOKLET DETAILS | |
|---|---|---|
| | VERSION CODE | SERIAL NUMBER |
| 1 0 3 0 1 0 4 2 5 | | |

**Dos:**

1. This question booklet is issued to you by the invigilator after the **2nd bell i.e., after 2.25 pm.**
2. Check whether the Register Number has been entered and shaded the respective circles on the OMR answer sheet.
3. The version code and serial number of this question booklet should be entered on the OMR answer sheet and the respective circles should also be shaded completely.
4. The Version Code and Serial Number of this question booklet should be entered on the Nominal Roll without any mistakes.
5. Compulsorily sign at the bottom portion of the OMR answer sheet in the space provided.

**DONTs:**

1. **THE TIMING AND MARKS PRINTED ON THE OMR ANSWER SHEET SHOULD NOT BE DAMAGED / MUTILATED / SPOILED.**
2. The **3rd Bell rings at 2.30 pm, till then;**
   - Do not remove the seal present on the right hand side of this question booklet.
   - Do not; look inside this question booklet or start answering on the OMR answer sheet.

**IMPORTANT INSTRUCTIONS TO CANDIDATES**

1. In case of usage of signs and symbols in the questions, the regular textbook connotation should be considered unless stated otherwise
2. This question booklet contains 100 (items) questions and each question will have one statement and four different options / responses & out of which you have to choose one correct answer.
3. After the 3rd Bell is rung at 2.30 pm, remove the paper seal on the right hand side of this question booklet and check that this booklet does not have any unprinted or torn or missing pages or items etc., if so, get it replaced by a complete test booklet. Read each item and start answering on the OMR answer sheet.
4.

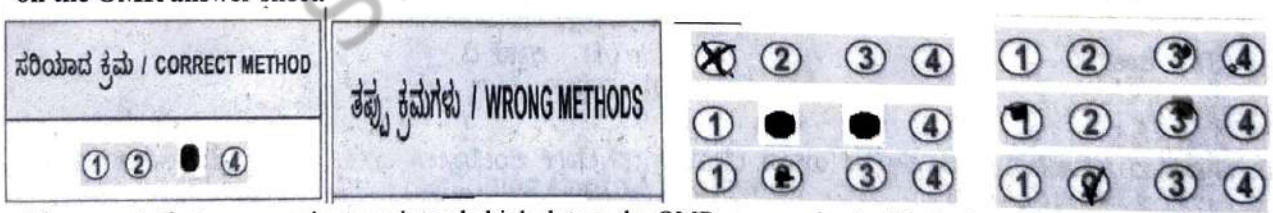

Completely **darken / shade** the relevant circle with a **blue or black ink ballpoint pen against the question number on the OMR answer sheet.**

5. Please note that even a minute unintended ink dot on the OMR answer sheet will also be recognized and recorded by the scanner. Therefore, avoid multiple markings of any kind on the OMR answer sheet.
6. Use the space provided on each page of the question booklet for Rough Work. Do not use the OMR answer sheet for the same.
7. **After the last bell is issued at 4.30 pm**, stop marking on the OMR answer sheet. Hand over the **OMR answer sheet** to the room invigilator as it is.
8. After separating the top sheet (Office copy), the invigilator will return the bottom sheet replica (candidate's copy) to you to carry home for self-evaluation.
9. There is a negative valuation, for each wrong answer ¼ of marks will be deducted.

**NOTE : In case of doubt/clarification about any question candidates may refer Kannada/English version.**



www.shikarat.com